PRUEBAS LIBRES PARA OBTENCIÓN DEL TÍTULO:

TÉCNICO EN SOLDADURA Y CALDERERÍA

IES Felipe Solís

LEGISLACIÓN

Orden de 21 de febrero de 2023, por la que se convocan las pruebas para la obtención de títulos de Técnico y Técnico Superior de ciclos formativos de Formación Profesional del sistema educativo en el año 2023

- **Ley Orgánica 2/2006**, de 3 de mayo, de Educación (LOE).
- **Ley Orgánica 5/2002,** de 19 de junio, de las Cualificaciones y la Formación Profesional.
- **Real Decreto 1147/2011**, de 29 de julio, por el que se establece la ordenación general de la formación profesional del sistema educativo .
- **Ley 17/2007,** de 10 de diciembre, de Educación de Andalucía, en el artículo 106.1 letras c) y d), establece que la Administración Educativa organizará periódicamente pruebas para la obtención de Título de Técnico y Técnico Superior, para personas mayores de 18 y 20 años respectivamente.
- **Decreto 436/2008**, de 2 de septiembre, por el que se establece la ordenación y las enseñanzas de la Formación Profesional Inicial que forma parte del sistema educativo
- **Orden de 8 de octubre de 2010**, por la que se regulan las pruebas para la obtención de títulos de Técnico y Técnico Superior de ciclos formativos de F.P. del sistema educativo.

INSTRUCCIONES

ACTO DE PRESENTACIÓN

El Acto de presentación tiene un carácter personalísimo.
En esta convocatoria también se admite la presentación telemática al mismo.

Finalizado el ACTO DE PRESENTACIÓN (presencial o telemático), las personas que NO hayan asistido, perderán todos sus derechos y serán excluidos del procedimiento.
Igualmente, será motivo de exclusión el hecho de presentarse en otro centro docente.

Para acceder al acto de la presentación o a cualquier ejercicio de las pruebas es requisito imprescindible la PRESENTACIÓN DEL DNI o documento equivalente legalmente establecido.

INSTRUCCIONES

Los ejercicios de las pruebas correspondientes al C.F. de **Técnico en Soldadura y calderería**, especificados en la Orden del 21 de febrero de 2023, se realizarán en **modalidad online presencialmente en el IES Felipe Solís de Cabra (Córdoba),** dentro del período comprendido **entre el 2 y el 30 de mayo de 2023.**

El simulacro de dicha prueba podrá realizarse a partir del 24 de abril de 2023.

El CALENDARIO DE EXÁMENES estará publicado la WEB de la Formación Profesional Andaluza de la Consejería de Educación el 24 de abril de 2023.

INSTRUCCIONES

EN TODOS LOS EXÁMENES hay que presentarse 15 minutos ANTES de la hora indicada para comenzar el examen puntualmente.

Junto al CALENDARIO DE EXÁMENES, publicado en la WEB de la Formación Profesional Andaluza de la Consejería de Educación, se indica el material necesario para la realización de la prueba, en su caso.

Sólo se permitirá el uso de la CALCULADORA cuando así se determine.

Los TELÉFONOS MÓVILES y dispositivos electrónicos de cualquier tipo, no están permitidos; por lo que deberán permanecer apagados y guardados durante el desarrollo de las pruebas.

INSTRUCCIONES

Una vez comenzado el examen de las pruebas, NO SE PERMITIRÁ EL ACCESO AL AULA y consecuentemente el inicio del mismo, transcurridos 15 minutos desde su inicio.

No se puede abandonar el examen de las pruebas, ni levantarse del sitio asignado para ello. Aunque haya terminado, no se levantará hasta que un miembro de la comisión se lo indique.
En caso de dudas o preguntas, se levantará la mano y acudirá un miembro de la comisión.

Ante la sospecha de intento de copia o uso de medios ilícitos para superar el examen, se le podrá retirar el ejercicio y expulsar del examen. De esta manera, la persona examinada perderá el derecho a continuar la prueba y a ser evaluada.
La calificación que se consignará en este caso será de 1

INSTRUCCIONES

El examen de cada módulo profesional estará compuesto por preguntas tipo test con varias opciones de respuesta, en la que SÓLO UNA es completamente correcta.
En caso de opciones inclusivas o de orden habrá que optar por la que sea más completa o cierta.

Al final del examen, existen unas "PREGUNTAS RESERVA", que deberán ser contestadas al igual que el resto de preguntas.
Éstas SÓLO tendrán efecto para la nota cuando se anule alguna de las preguntas anteriores del examen.
La PREGUNTAS RESERVAS se utilizarán en el orden establecido, según aparecen en el examen.

EVALUACIÓN Y CALIFICACIÓN

El acta con los RESULTADOS DE LA EVALUACIÓN se hará pública en los tablones de anuncios de los centros docentes públicos organizadores de las pruebas **(IES Felipe Solís)**, en las Delegaciones Territoriales competentes en materia de educación y a título informativo, en la WEB de la Consejería **a partir del día 9 de junio de 2023.**

La Comisión de Evaluación evaluará los resultados de las pruebas de acuerdo con lo establecido en el **artículo 21 de la Orden de 8 de octubre de 2010.**

EVALUACIÓN Y CALIFICACIÓN

La calificación de los módulos profesionales se expresará en valores numéricos de 1 a 10 sin decimales.

Se considerarán positivas las calificaciones iguales o superiores a 5 y negativas las restantes.

La comisión de evaluación evaluará los resultados de las pruebas teniendo como referencia los criterios de evaluación de cada uno de los módulos profesionales así como los criterios de corrección establecidos por la Consejería competente en materia de educación.

EVALUACIÓN Y CALIFICACIÓN

Las preguntas incorrectas penalizan en el cómputo final de la calificación. Cada pregunta contestada erróneamente hará disminuir la puntuación final, según la siguiente fórmula:.

$$\frac{\frac{A - E}{3} \times 10}{N} = \text{Puntuación}$$

A: número de preguntas contestadas correctamente
E: número de preguntas contestadas erróneamente.
N: número total de preguntas que tiene el examen (sin tener en cuenta las preguntas de reserva que no entren a computar en calificación del ejercicio).

Es decir, cada 3 fallos se resta 1 acierto.

Las preguntas en blanco no puntúan.

EVALUACIÓN Y CALIFICACIÓN

Si la puntuación, tras la aplicación de la fórmula, nos aportase un valor con decimales, se hará lo siguiente:

a) **Si la puntuación es < 5 → NO SE REDONDEARÁ.**

Ejemplo: 4,98 es 4 SUSPENSO

b) **Si la puntuación es >= 5 → SE REDONDEA**

I. **Si la parte decimal es >= 0,51 → redondeo al número entero inmediatamente superior.**

Ejemplo: 6,51 se redondeará a 7.

II. **Si la parte decimal es <= 0,5 → redondeo al número entero inmediatamente inferior.**

Ejemplo: 6,50 se redondeará a 6

CALENDARIO

CALENDARIO DE REALIZACIÓN DE PRUEBAS LIBRES PARA LA OBTENCIÓN DE TÍTULO DE TÉCNICO EN SOLDADURA Y CALDERERÍA 2023 en el IES Felipe Solís de Cabra. Aula C8, edificio de Ciclos Formativos

MIÉRCOLES 26 DE ABRIL DE 2023	
ACTO DE PRESENTACIÓN (Presencial)	•El **Acto de presentación telemático** se llevará a cabo a través de la Secretaría Virtual de los centros educativos. Estará disponible entre las 00:01h del 26 de abril de 2023 y las 23:59h del 27 de abril de 2023, mediante certificado digital. •Este acto de presentación presencial es de **ASISTENCIA OBLIGATORIA (Si no se hace de forma telemática)** y carácter personalísimo, debiendo identificarse con DNI o documento equivalente legalmente establecido. Se realizará en esta fecha, lugar y hora.
Hora convocatoria	
18:00	

CALENDARIO

EN TODOS LOS EXÁMENES deben presentarse 15 minutos antes de la hora indicada para comenzar el examen puntualmente.

MIÉRCOLES 10 DE MAYO DE 2023		
Hora	**Módulo Profesional**	**Duración**
16:30	METROLOGÍA Y ENSAYOS	50 min.
17:40	INTERPRETACIÓN GRÁFICA	40 min.
18:40	FORMACIÓN Y ORIENTACIÓN LABORAL	40 min.

CALENDARIO

Deben presentarse 15 minutos antes de la hora indicada para comenzar el examen puntualmente.

MIÉRCOLES 24 DE MAYO DE 2023		
Hora	**Módulo Profesional**	**Duración**
16:30	EMPRESA E INICIATIVA EMPRENDEDORA	40 min.
17:30	MECANIZADO	60 min.

REALIZACIÓN DEL EXAMEN

Para realizar el examen «on-line» necesitamos:

-**Usuario**
-**Contraseña**

→ Suministrados en la presentación

-**Código** del módulo correspondiente al examen

A suministrar justo antes de comenzar cada examen

INSTRUCCIONES PARA LA REALIZACIÓN DE PRUEBAS ON LINE

Pantalla número 1

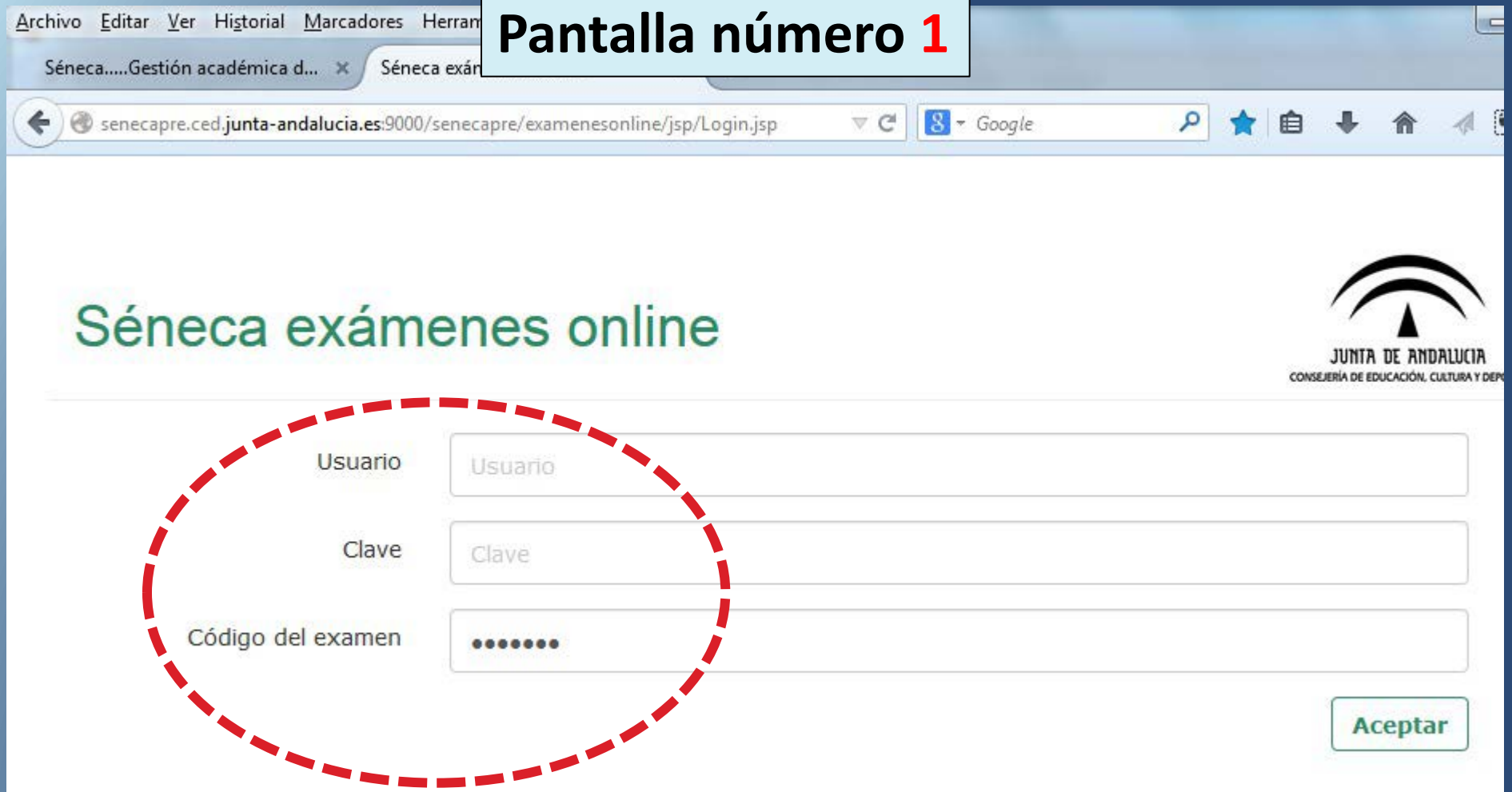

Una vez introducidos estos datos, no debe volver a abrir sesión ni cerrar el navegador si no ha finalizado la prueba. Si lo hace, el navegador bloqueará el examen.

Pantalla número 2

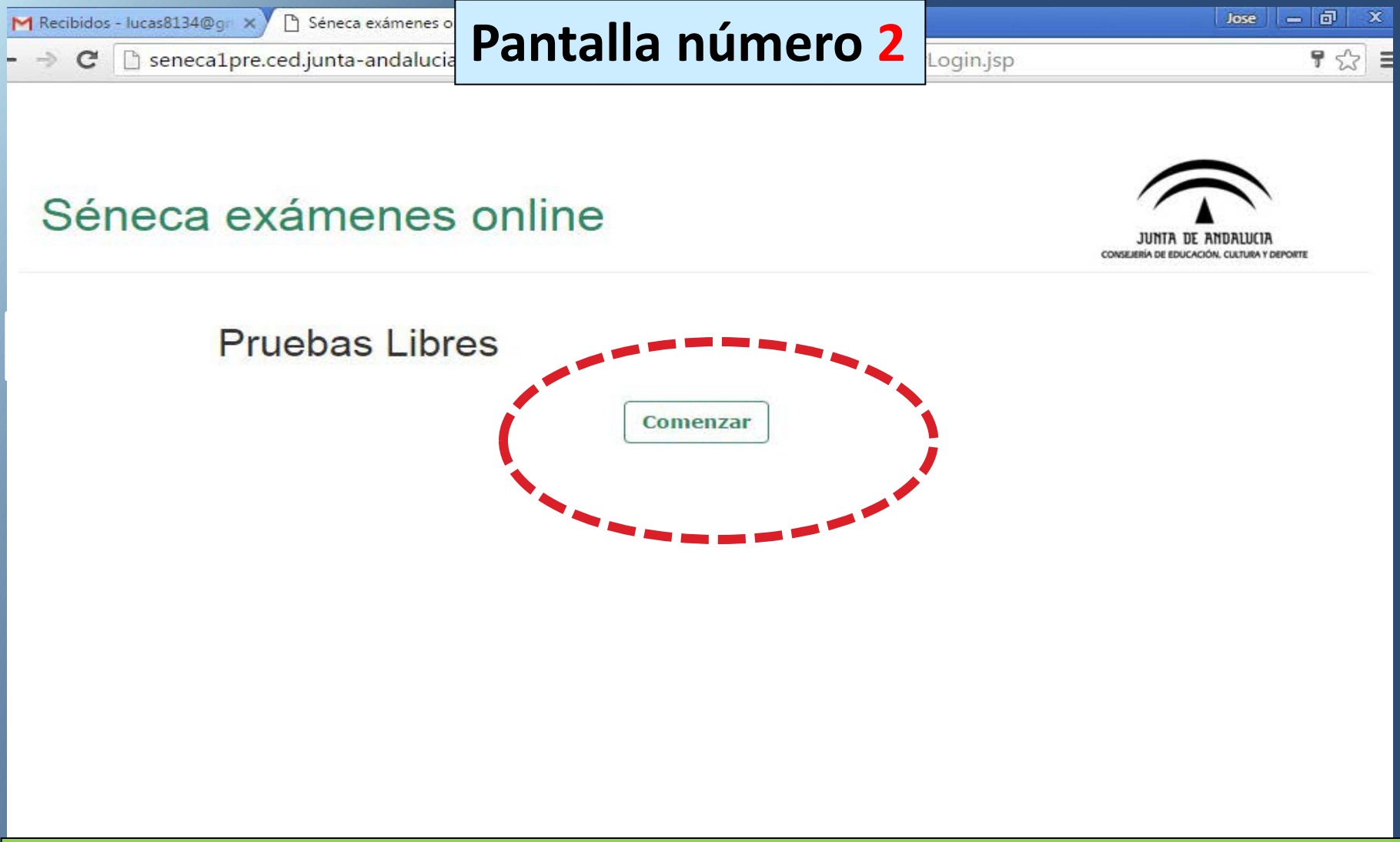

Comprobar que, donde en esta imagen dice "Pruebas Libres", está el nombre del Título de FP y el nombre del Módulo Profesional correspondiente al examen que se va a realizar.

Pantalla número 3

Comienza la prueba

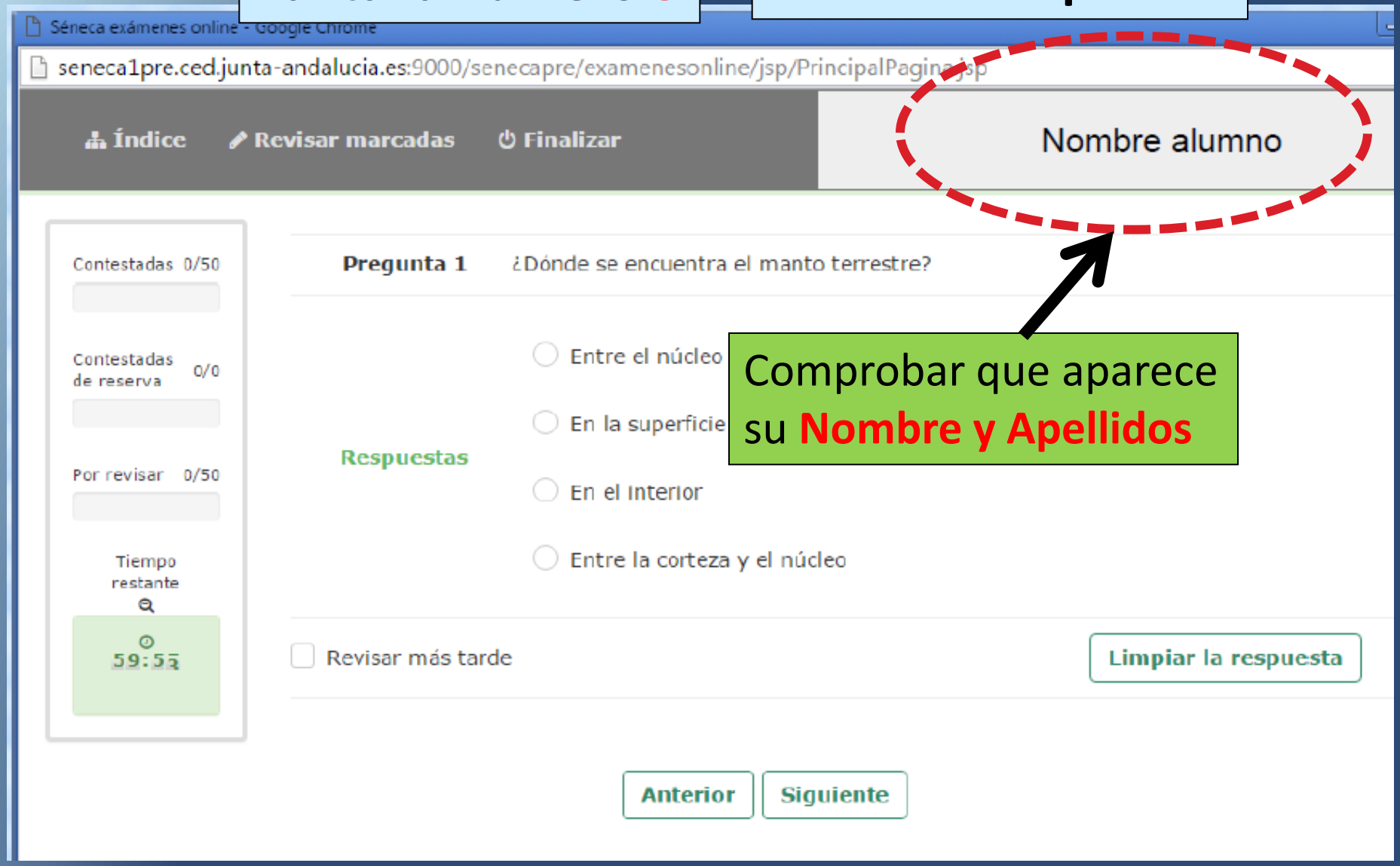

Comprobar que aparece su **Nombre y Apellidos**

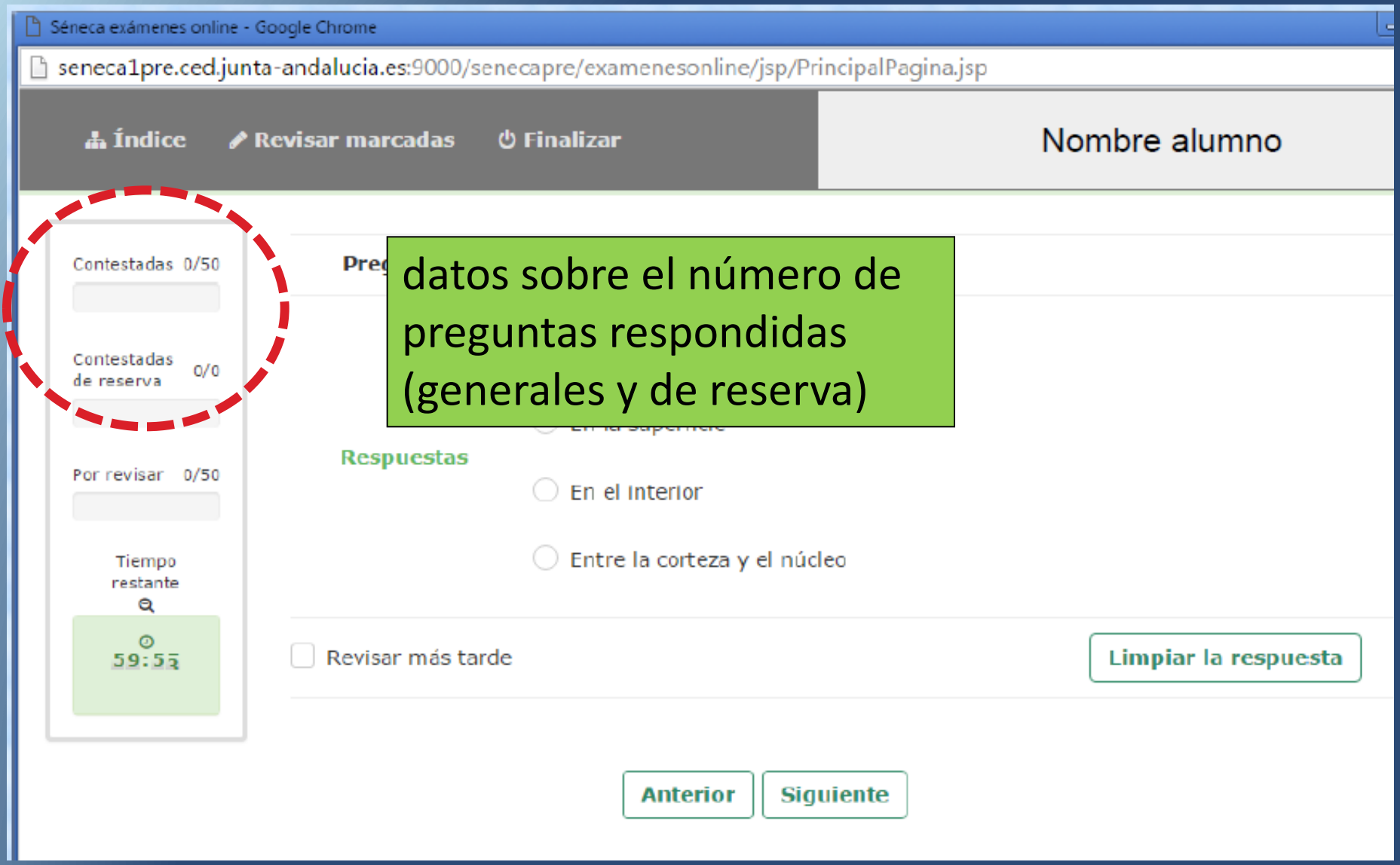
Séneca exámenes online - Google Chrome
seneca1pre.ced.junta-andalucia.es:9000/senecapre/examenesonline/jsp/PrincipalPagina.jsp
Índice
Revisar marcadas
Finalizar
Nombre alumno
Contestadas 0/50
Contestadas de reserva 0/0
Por revisar 0/50
Tiempo restante
59:53
datos sobre el número de preguntas respondidas (generales y de reserva)
Respuestas
En el interior
Entre la corteza y el núcleo
Revisar más tarde
Limpiar la respuesta
Anterior
Siguiente

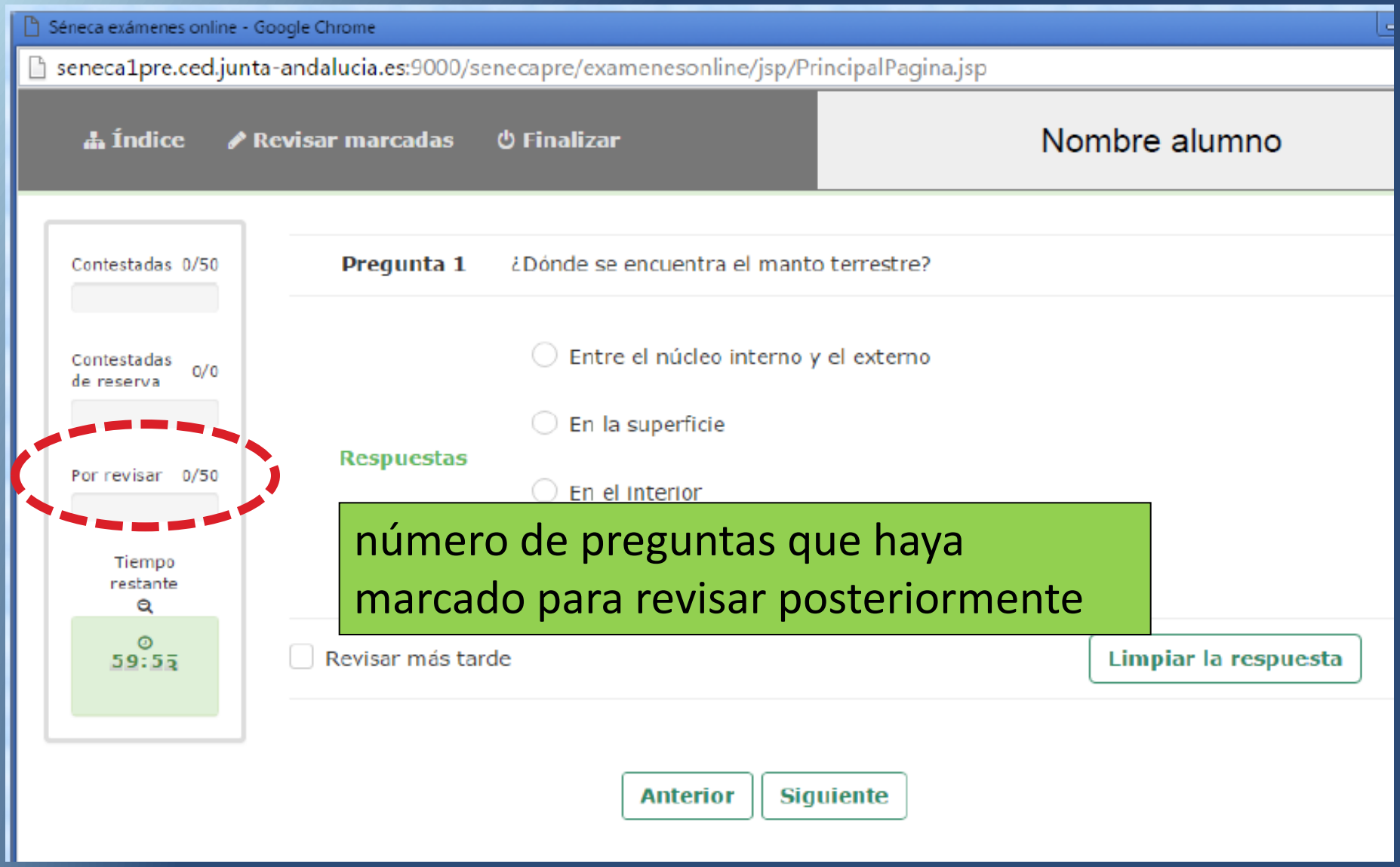

número de preguntas que haya marcado para revisar posteriormente

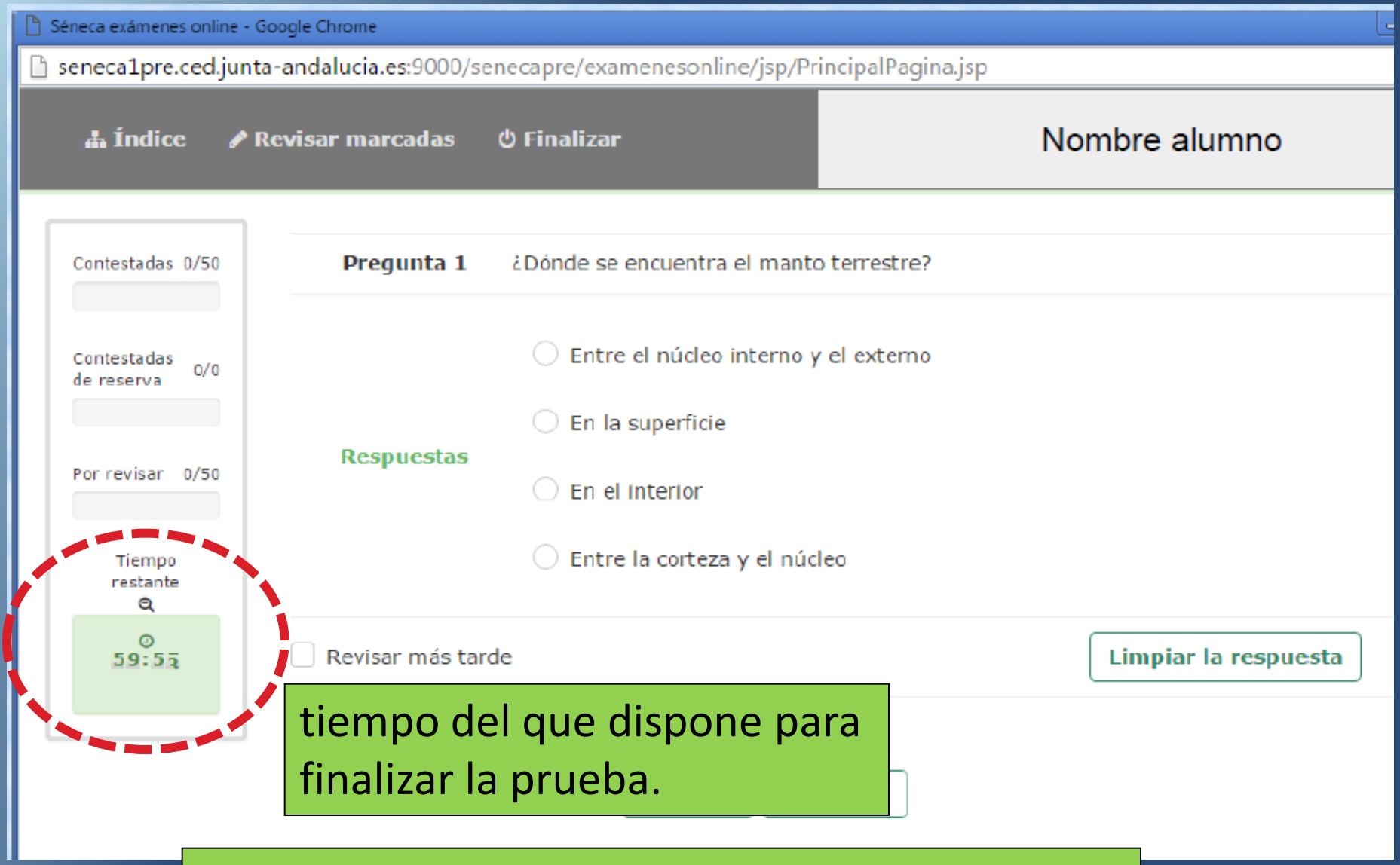

tiempo del que dispone para finalizar la prueba.

podrá ocultar el reloj, pero éste no se detendrá

Archivo Editar Ver Historial Marcadores Herramientas Ayuda

Séneca.....Gestión académica d... | Séneca ex

Comienza a contestar

senecapre.ced.junta-andalucia.es:9000/sen

Índice | Revisar marcadas | Ayuda | Finalizar

Acevedo González

Contestadas 0/50

Contestadas de reserva 0/2

Por revisar 0/52

Tiempo restante

40:13

Pregunta 1 El número 0,27777... Escrito en forma de fracción es

Respuestas

- 27/100
- 25/9
- 27/90
- 25/90

Elegirá sólo una opción

Revisar más tarde

Limpiar la respuesta

Anterior | Siguiente

javascript:limpiar()

Archivo Editar Ver Historial Marcadores Herramientas Ayuda

Séneca.....Gestión académica d... | Séneca exámenes online

senecapre.ced.junta-andalucia.es:9000/senecapre/examenesonline/jsp/PrincipalPagina.j

Índice | Revisar marcadas | Ayuda | Finalizar

Acevedo González

Contestadas 0/50

Contestadas de reserva 0/2

Por revisar 0/52

Tiempo restante

40:13

Pregunta 1 El número 0,27777... Escrito en forma de fracción es

Respuestas

- 27/100
- 25/9
- 27/90
- 25/90

Revisar más tarde

Limpiar la respuesta

Anterior | Siguiente

Si quiere rectificar

podrá volver a responder

javascript:limpiar()

Comienza a contestar

Archivo Editar Ver Historial Marcadores Herramientas Ayuda

Séneca.....Gestión académica d... | Séneca ex

senecapre.ced.junta-andalucia.es:9000/sen

Índice | Revisar marcadas | Ayuda | Finalizar

Acevedo González

Contestadas 0/50

Contestadas de reserva 0/2

Por revisar 0/52

Tiempo restante

40:13

Pregunta 1 El número 0,27777... Escrito en forma de fracción es

Respuestas

- 27/100
- 25/9
- 27/90
- 25/90

Revisar más tarde

Limpiar la respuesta

Siguiente

El botón "**Siguiente**", además de llevarle a una **nueva pregunta**, **validará** la respuesta marcada de la pregunta en la que se encuentre.

javascript:limpiar()

Archivo Editar Ver Historial Marcadores Herramientas Ayuda

Séneca.....Gestión académica d... | Séneca exámenes online

senecapre.ced.junta-andalucia.es:9000/senecapre/examenesonline/jsp/PrincipalPagina.j

Índice | Revisar marcadas | Ayuda | Finalizar

Acevedo González

Contestadas 7/50

Contestadas de reserva 0/2

Por revisar 3/52

Tiempo restante

39:32

Pregunta 11 De las siguientes relaciones i

Respuestas

- La velocidad de un coch
- Los kilogramos de manzanas que compro y el precio que pago por ellos
- El tiempo que estoy en la ducha y el agua que gasto
- La altura de una persona y su edad

Revisar más tarde

Limpiar la respuesta

Anterior | Siguiente

Para volver sobre estas preguntas pendientes, pulse el botón "Revisar marcadas" del menú superior.

Si no está seguro y quiere dejarlo para más tarde

Archivo Editar Ver Historial Marcadores Herramientas Ayuda

Séneca.....Gestión académica d... | Séneca exámenes online

senecapre.ced.junta-andalucia.es:9000/senecapre/examenesonline/jsp/PrincipalPagina.j

Índice | Revisar marcadas | Ayuda | Fina

El botón "Revisar marcadas" le permite volver a la lista de preguntas que usted haya ido marcando en el desarrollo del examen.

Contestadas 7/50

Contestadas de reserva 0/2

Por revisar 3/52

Tiempo restante

38:59

Preguntas marcadas

10 registros por página

Nº de pregunta	Pregunta	Contestada
5	Marta tiene en su armario 2 pantalones, uno azul y otro verde; y tres jerséis, un blanco un verde y otro azul. Si escoge unos pantalones y un jerséis para vestirse, ¿de cuántas maneras diferentes puede hacerlo?	✖
6	El polinomio $P(x,y)=2x^2y^2-3x+2xy^2$ tiene	✖
10	En una mochila hay 2 estuches en cada estuche hay 2 portaminas y en cada portaminas 2 minas. ¿Cuántas minas hay en la mochila?	✖

Mostrando 1 al 3 de 3

Anterior 1 Siguiente

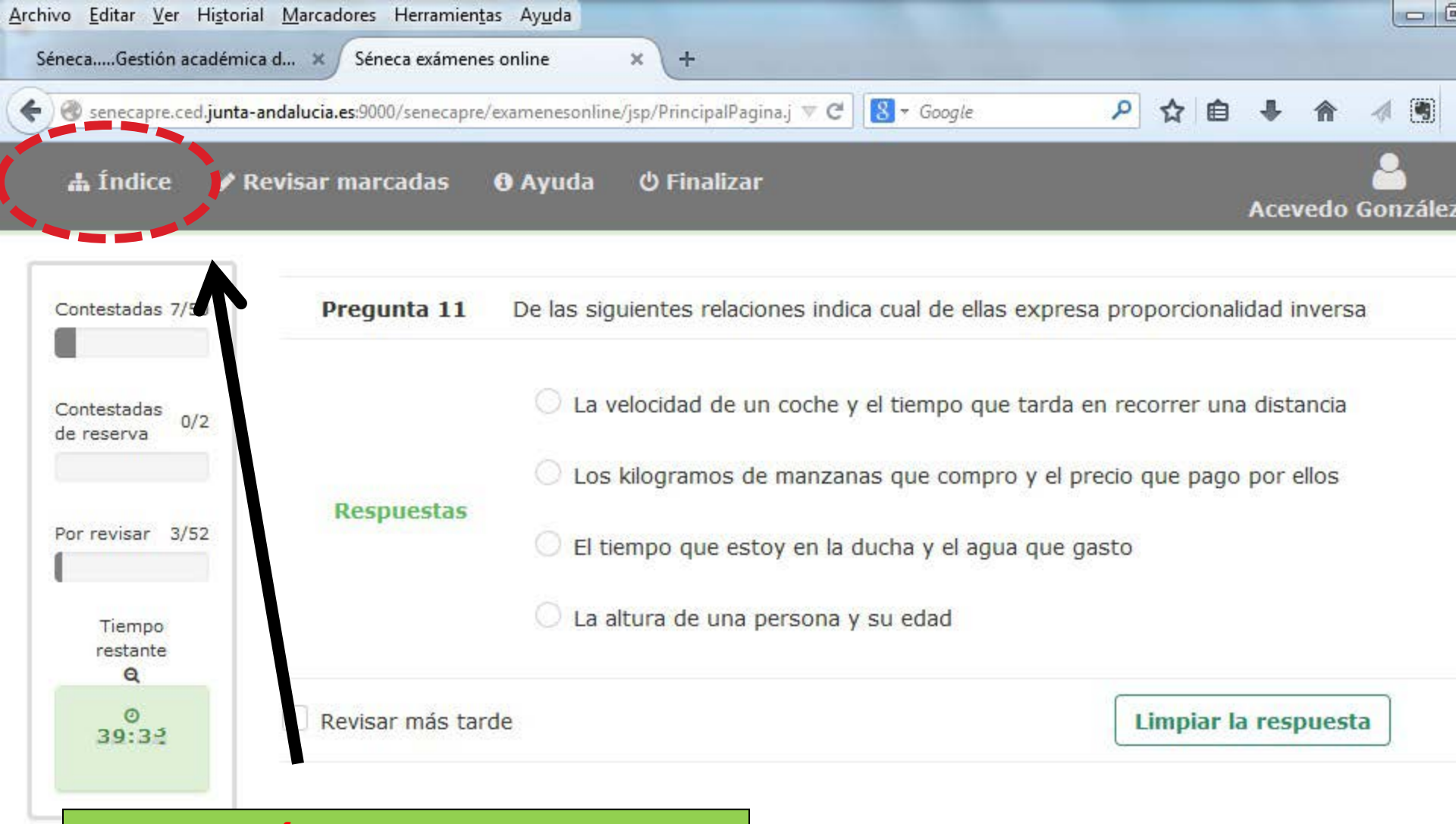

El botón "Índice" mostrará el listado de preguntas. Podrá verlo **antes y durante** la realización de la prueba.

Archivo Editar Ver Historial Marcadores Herramientas Ayuda

Séneca.....Gestión académica d... | Séneca exámenes online

senecapre.ced.junta-andalucia.es:9000/senecapre/examenesonline/jsp/PrincipalPagina.j

Índice | Revisar marcadas | Ayuda | Finalizar

Acevedo González, Abril

Contestadas 7/50

Contestadas de reserva 0/2

Por revisar 3/52

Tiempo restante

39:18

Índice de preguntas

10 registros por

Buscar:

Contestada

Nº de pregunta	Pregunta	Contestada	Para revisar
1	El número 0,27777... Escrito en forma de fracción es	✔	✖
2	Una distancia de 18000 cm equivale a	✔	✖
3	Ana tiene el doble de lápices que Juan y Antonio la tercera parte, en lenguaje algebraico el numero total de lápices de los tres es	✔	✖
4	¿Cuál de las siguientes sucesiones es una progresión aritmética?	✔	✖
5	Marta tiene en su armario 2 pantalon uno azul y otro verde; y tres je blanco un verde y otr azul. Si escoge antal es y un jerséis para e, ¿de cuántas maneras ferentes puede hacerlo?	✖	✔

No contestada

Para Revisar

Archivo Editar Ver Historial Marcadores Herramientas Ayuda

Séneca.....Gestión académica d... | Séneca exámenes online

senecapre.ced.junta-andalucia.es:9000/senecapre/examenesonline/jsp/Pri

Índice | Revisar marcadas | Ayuda | Finalizar

Acevedo González, Abril

Contestadas 27/50

Contestadas de reserva 0/2

Por revisar 8/52

Tiempo restante

31:34

Pregunta reserva 51

Si en un triángulo rectángulo la hipotenusa es a, y los catetos son b y c. El teorema de Pitágoras dice que:

Respuestas

c2 + a2 = b2

Las "**preguntas de reserva**" deberán ser contestadas en la misma forma que el resto de preguntas.

Revisar más tarde

Limpiar la respuesta

Anterior | Siguiente

Archivo Editar Ver Historial Marcadores Herramientas Ayuda

Séneca.....Gestión académica d... | Séneca exámenes online

senecapre.ced.junta-andalucia.es:9000/senecapre/examenesonline/jsp/Pri

Índice | Revisar marcadas | Ayuda | Finalizar

Acevedo González, Abril

Contestadas 27/50

Contestadas de reserva 2/2

Por revisar 8/52

Tiempo restante

31:15

Pregunta reserva 52

Un tiempo de 1,3 horas equivale a

Respuestas

- (●) 1 hora y 18 minutos
- ( ) 1 hora y 13 minutos
- ( ) 1 hora y 30 minutos
- ( ) 1 hora y 3 minutos

☐ Revisar más tarde

Limpiar la respuesta

Anterior | Siguiente

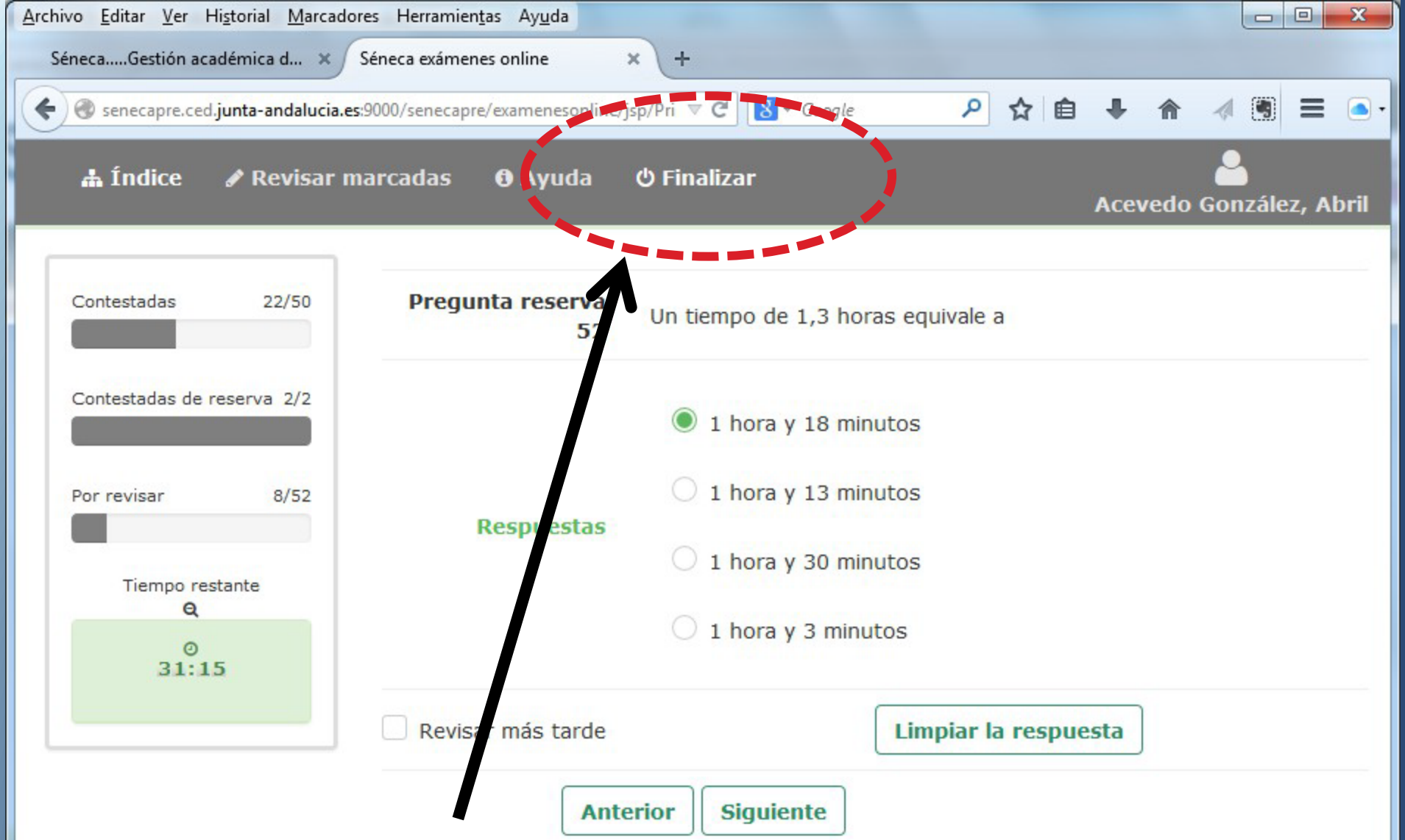

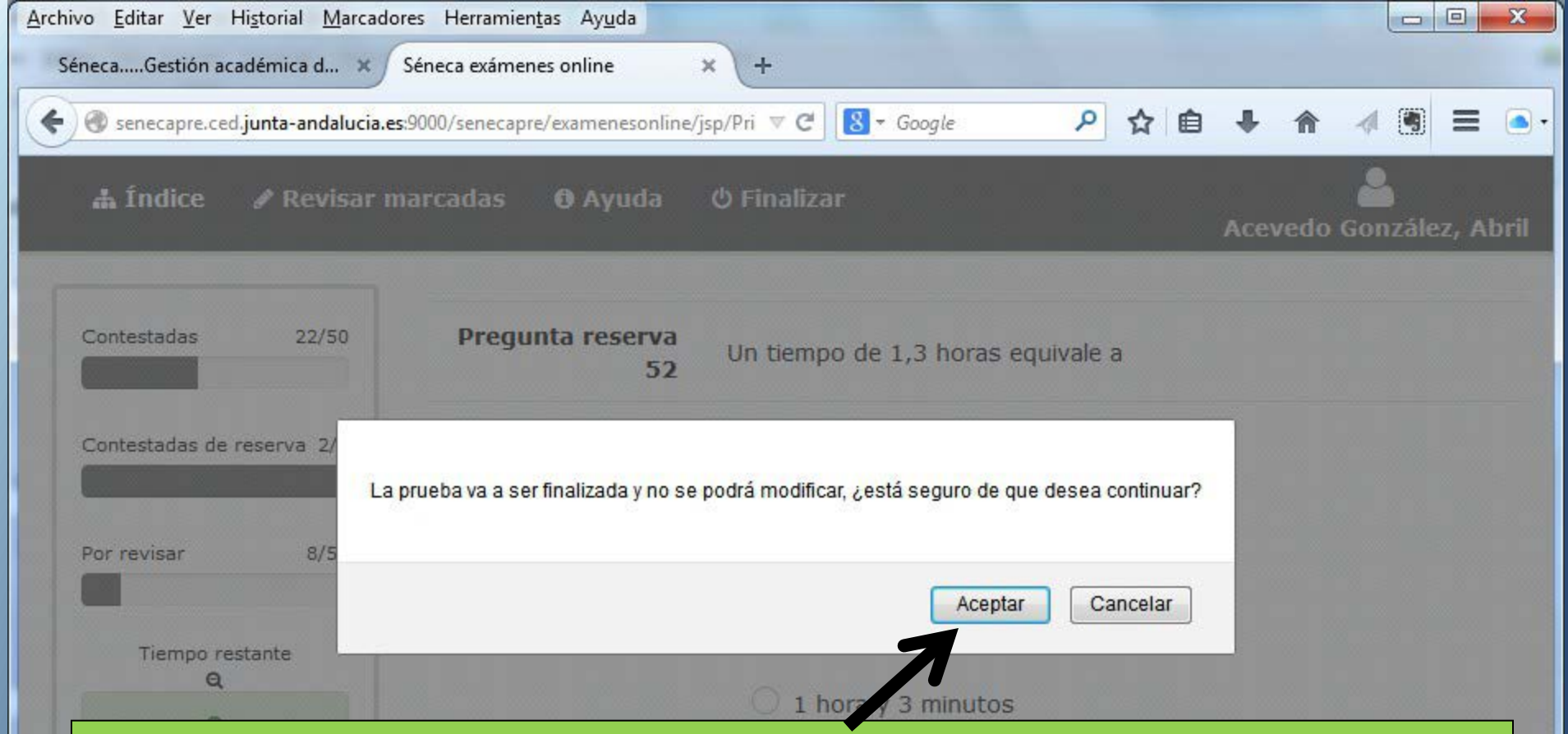

El botón "Finalizar" le llevará a la pantalla de validación del examen. Recuerde, **antes de pulsar en "Finalizar** ", debe usted haber **contestado** también las **preguntas de reserva.**

Al pulsar finalizar nos pide confirmación de nuestra acción. Una vez aceptado NO podremos volver al examen.

Seguidamente, nos pedirá una dirección de correo eléctronico (email). Rellenar voluntariamente si queremos nos envíe nuestras respuestas.

Archivo Editar Ver Historial Marcadores Herramientas Ayuda

Séneca.....Gestión académica d... | Séneca exámenes online

senecapre.ced.junta-andalucia.es:9000/senecapre/examenesonline/jsp/PrincipalPagina.j

Séneca exámenes online

JUNTA DE ANDALUCIA
CONSEJERÍA DE EDUCACIÓN, CULTURA Y DEPORTE

El examen ha finalizado

Se indicara que todo ha ido bien...información adicional

Contestadas 22/50

Contestadas de reserva 2/2

Tiempo consumido 10:09

Desconectar

SIMULACRO de EXAMEN

A partir del 24 de abril de 2023 en "NOVEDADES" del portal WEB de la Formación Profesional Andaluza de la Consejería de Educación

http://www.juntadeandalucia.es/educacion/portals/web/formacion-profesional-andaluza

Se habilitará la posibilidad de hacer un SIMULACRO con preguntas de cultura general, con objeto de familiarizarse con el entorno del examen.

Entramos en el portal FP Andaluza:

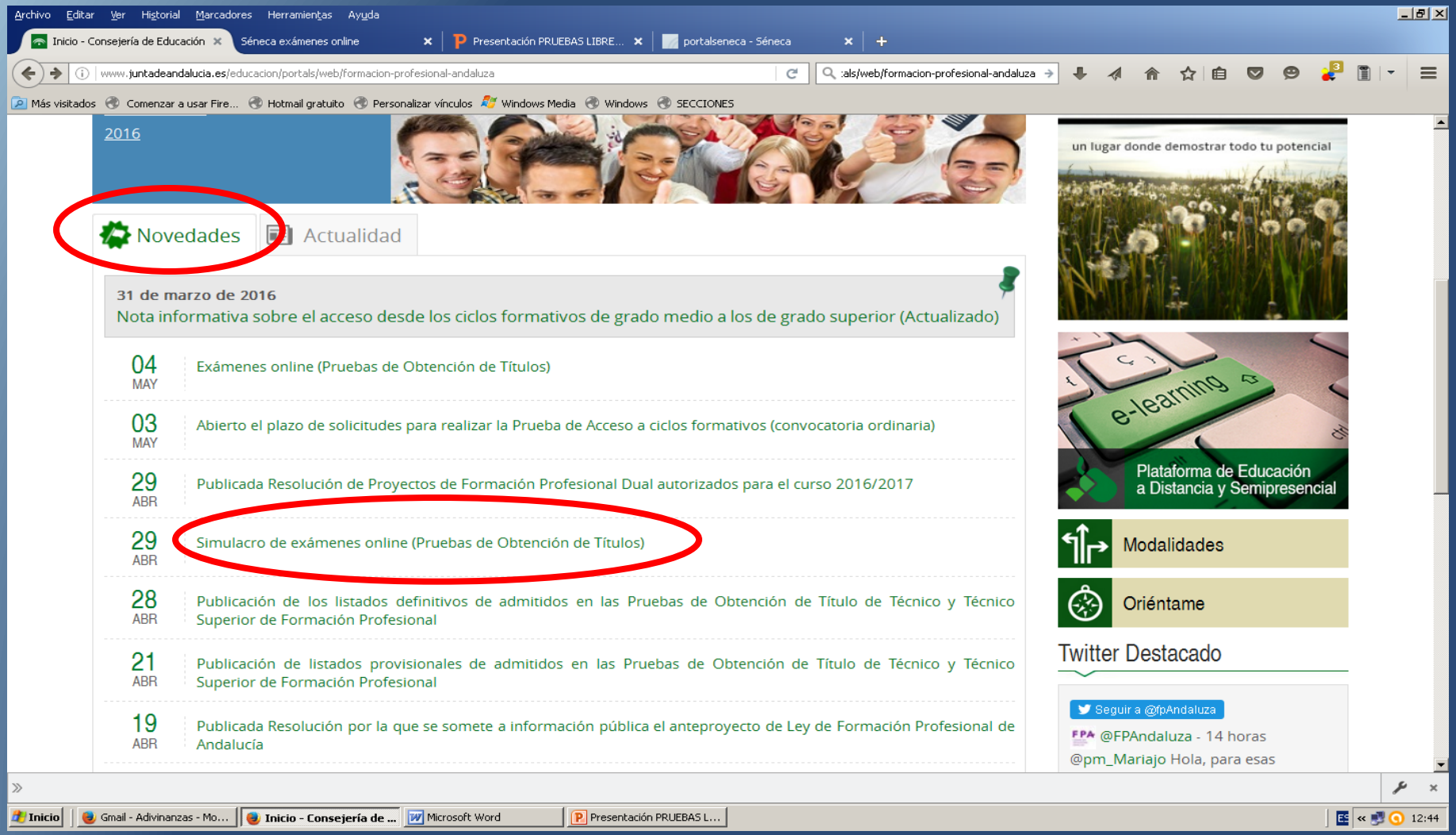

http://www.juntadeandalucia.es/educacion/portals/web/formacion-profesional-andaluza

SIMULACRO de EXAMEN

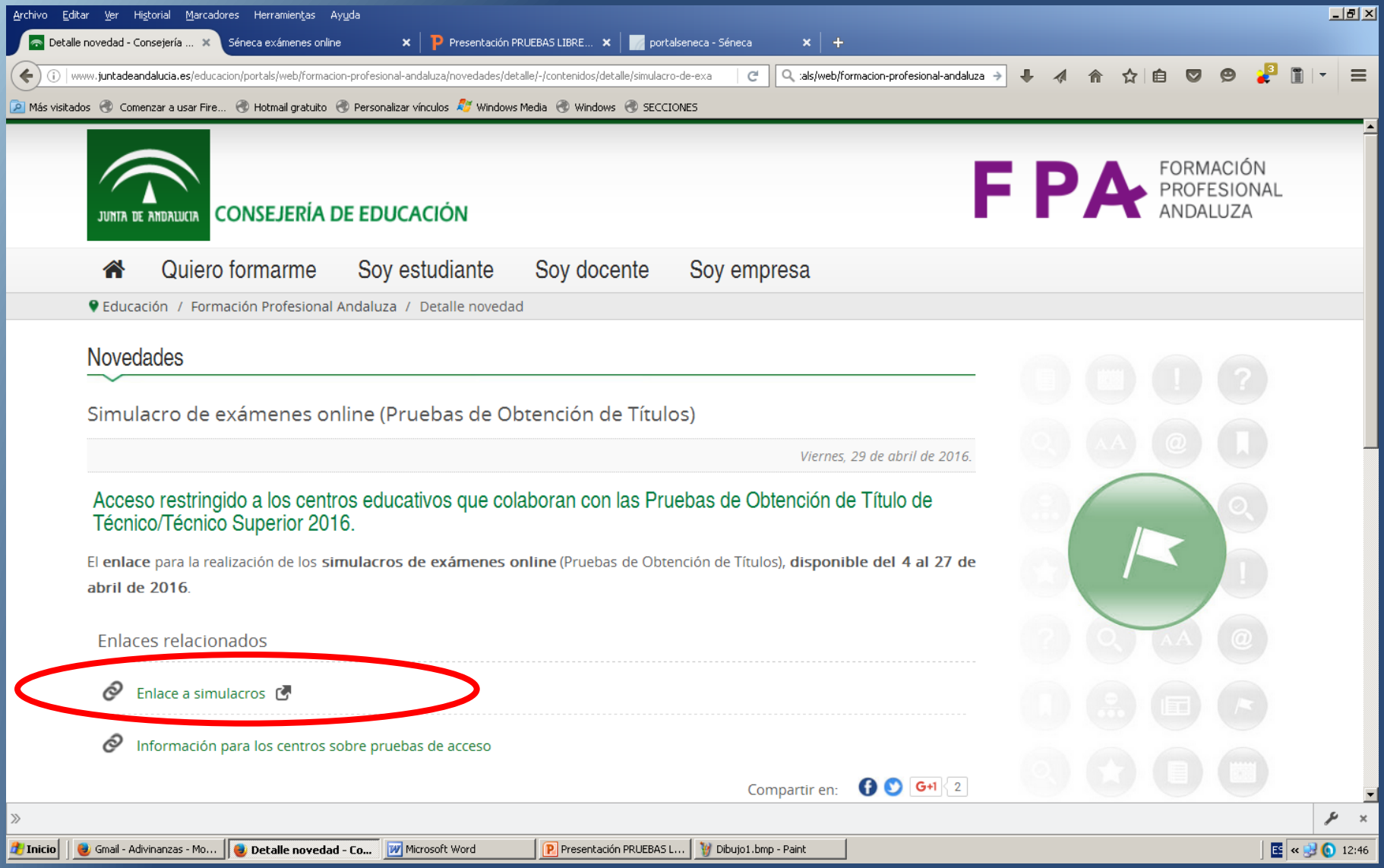

SIMULACRO de EXAMEN

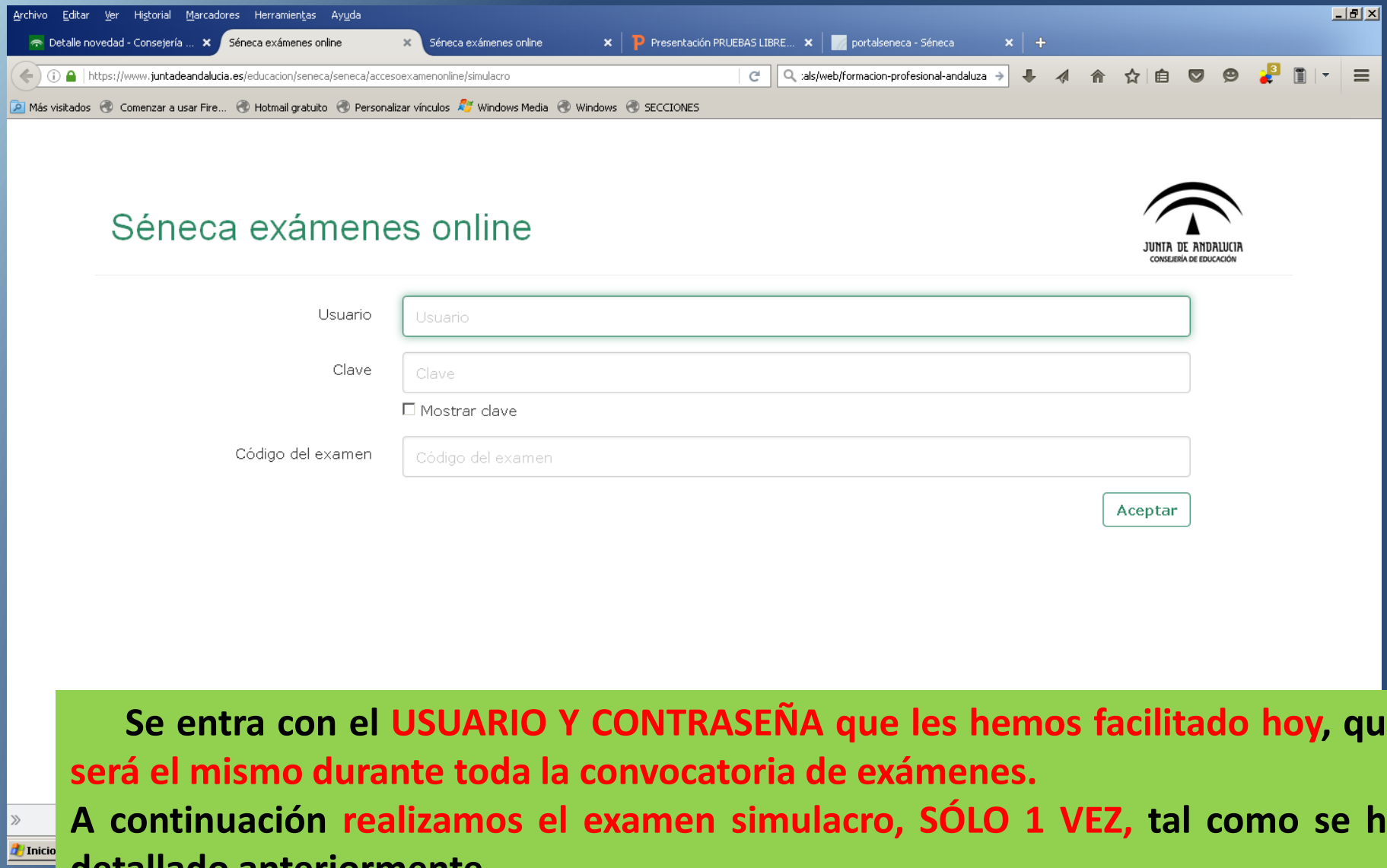

Se entra con el USUARIO Y CONTRASEÑA que les hemos facilitado hoy, que será el mismo durante toda la convocatoria de exámenes.

A continuación realizamos el examen simulacro, SÓLO 1 VEZ, tal como se ha detallado anteriormente